المدرسة الإعدادية النموذجية ضفاف البحيرة	**متوازي الأضلاع** **أساسي**	فوزي الغربي

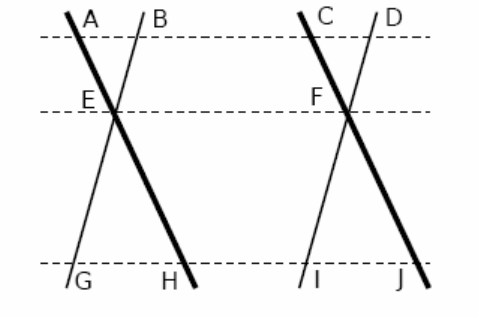

التمرين رقم 1

حدد كل متوازيات الأضلاع الموجودة بالرسم معللا جوابك

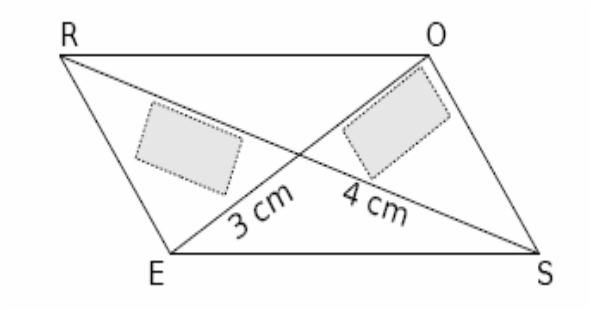

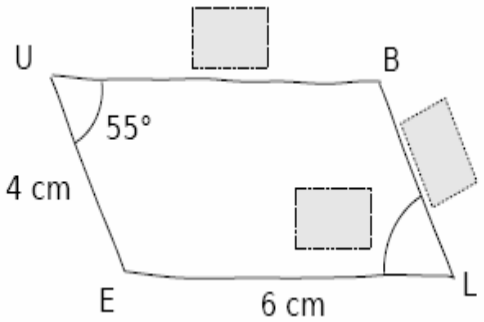

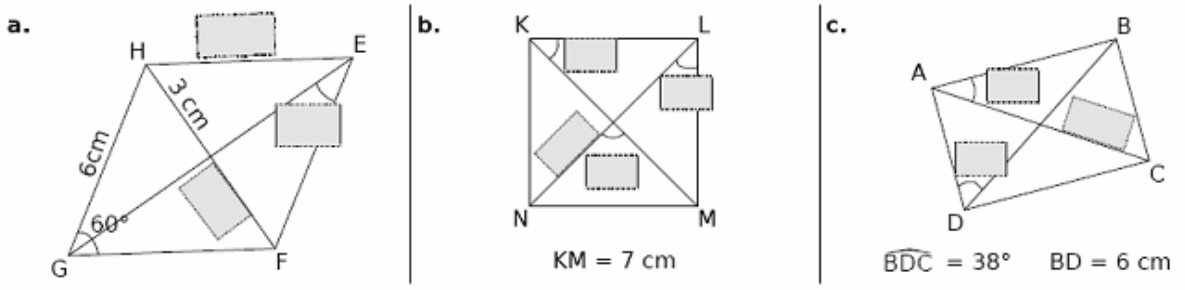

التمرين رقم 2

أكتب في الإطار العدد المناسب مع تعليل الجواب

التمرين رقم 3

لون الزوايا القائمة و الأضلاع المتقايسة علما أن الراعي هو ....

a. مستطيل	b. معين	c. مربع	d.
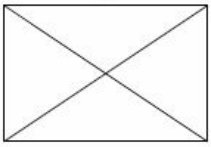	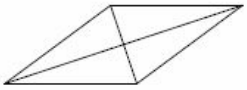	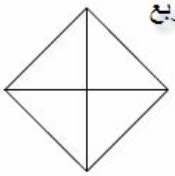	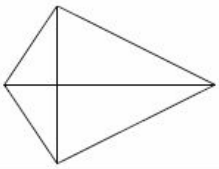

حدد في كل مرة نوع الرباعي مستعينا بالإشارات الملحقة بالرسم

a.	b.	c.	d.
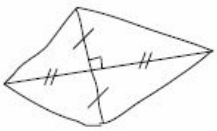	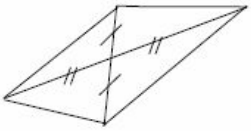	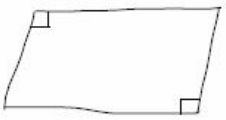	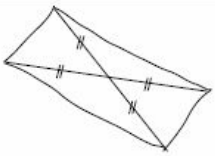
.....	.....	.....	.....
e.	**f.**	**g.**	**h.**
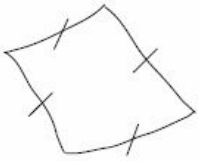	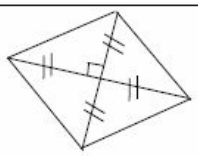	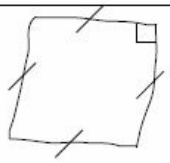	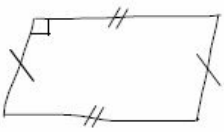
.....	.....	.....	.....

TunisieCollege.net

المدرسة الإعدادية النموذجية ضفاف البحيرة	**متوازي الأضلاع** **أساسي**	فوزي الغربي

التمرين رقم 4

3 أكمل بما يناسب

	الرباعي	الأبعاد	القاعدة المستعملة
a.	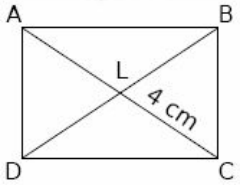	AC = ... BD = ...	....
b.	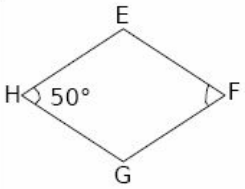	$\widehat{EFG}$ = ...	....
c.	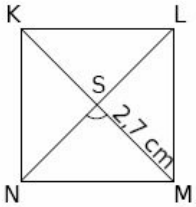	$\widehat{NSM}$ = ... NS = ...	....

Ghazi Fouzi
TunisieCollege.net