المدرسة الإعدادية ابن شرف السنة الدراسية : 2012/2011	إختبار كتابي عـ02ـدد المـادة : التربية التكنولوجية	الاسم: ..... اللقب: .....
الأستاذ : خالد السقني	الضارب: 1 — التوقيت: 30 دق	القسم: 7 أساسي ..... الرقم:.....

السؤال الأول :(10 درجة)

أ) أكمّل تعمير الجدول التالي وأستعمل الأدوات الهندسية لرسم الرموز المقننة :

صورة المكّون	إسم المكّون	رمز المكون
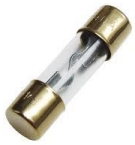	.....	
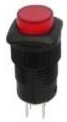	.....	
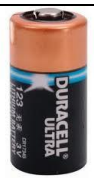	.....	

السؤال الثاني

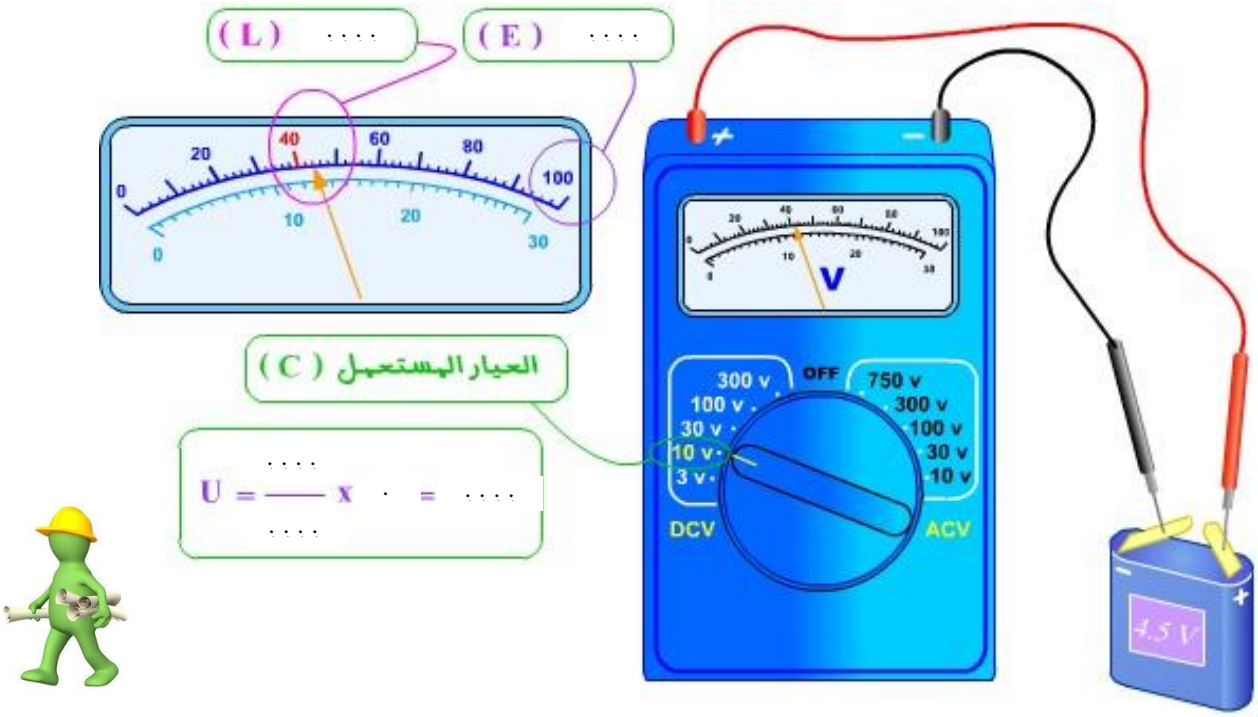

: (10 درجات)

أكمّل الناقص (**القراءة – السلّم- البطّارية**) وأحسب قيمة الجهد **U** :

.....

TunisieCollege.net © 2012